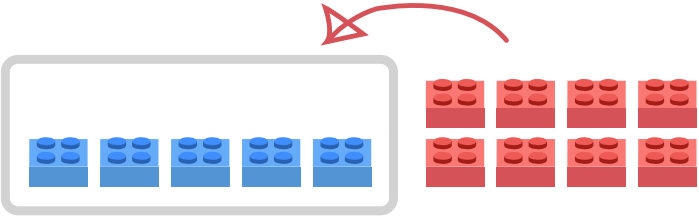


くりあがりのある たしざん

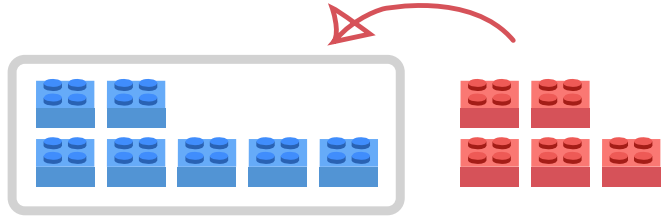
けいさんしき を といてみよう。



10 の はこ

わける ブロック

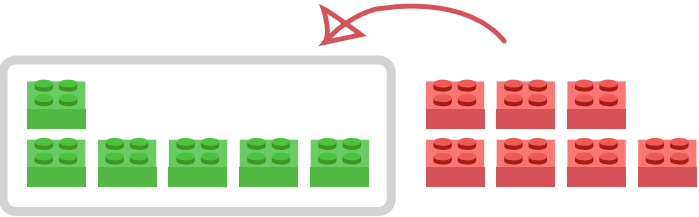
こたえ

$$5 + 8 =$$


10 の はこ

わける ブロック

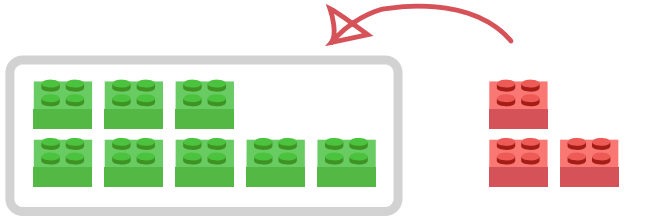
こたえ

$$7 + 5 =$$


10 の はこ

わける ブロック


こたえ

$$6 + 7 =$$


10 の はこ

わける ブロック

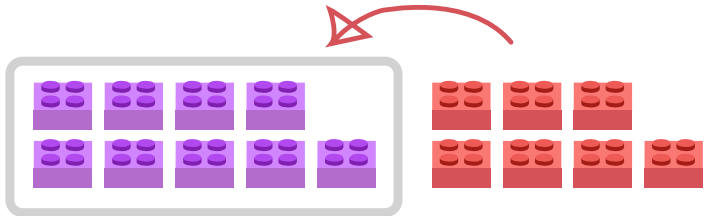
こたえ

$$8 + 3 =$$


10 の はこ

わける ブロック

こたえ

$$9 + 4 =$$


10 の はこ

わける ブロック

こたえ

$$9 + 7 =$$