くりあがりのある たしざん

けいさんしき を といてみよう。

ぷりんと きっず
http://print-kids.net/

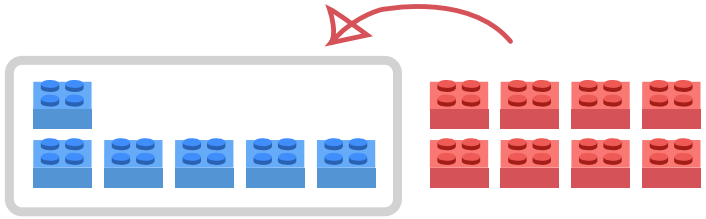

こたえ

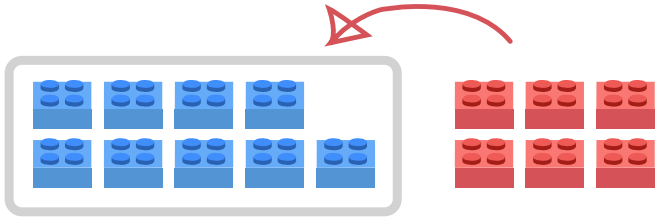

6 + 8 =

こたえ

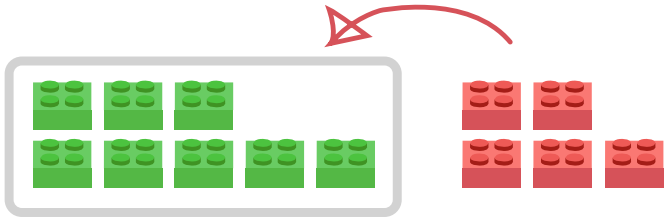

9 + 6 =

こたえ

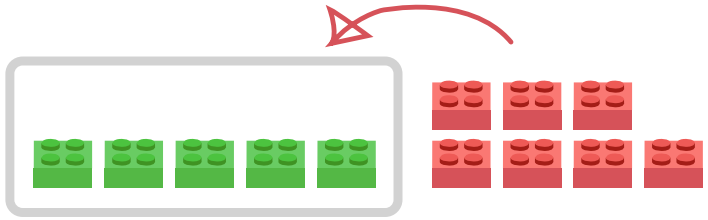

8 + 5 =

こたえ

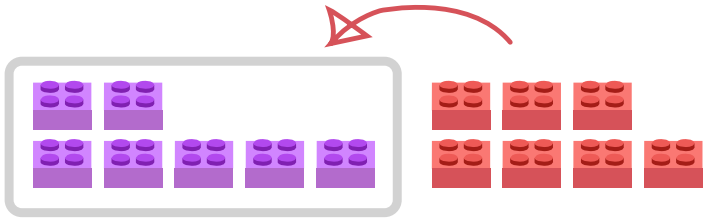

5 + 7 =

こたえ

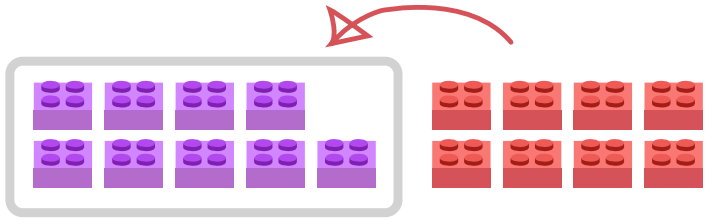

7 + 7 =

こたえ

9 + 8 =