くりあがりのある たしざん

けいさんしき を といてみよう。

ぷりんと きっず
http://print-kids.net/

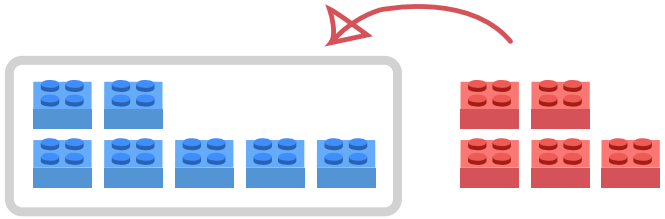

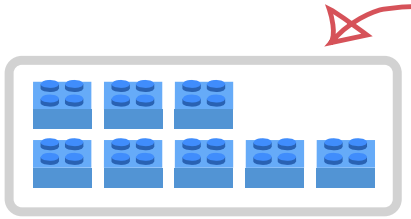

10 の はこ　わける ブロック　こたえ

7 + 5 =

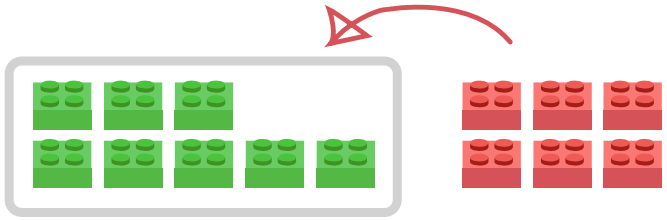

10 の はこ　わける ブロック　こたえ

8 + 4 =

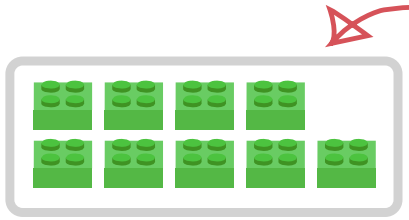

10 の はこ　わける ブロック　こたえ

8 + 6 =

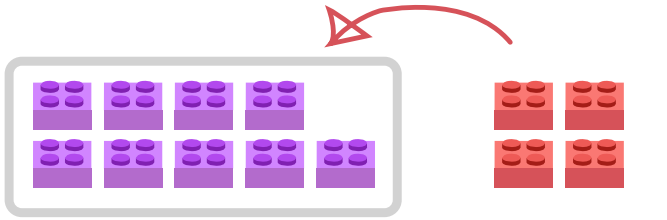

10 のはこ　わける ブロック　こたえ

9 + 2 =

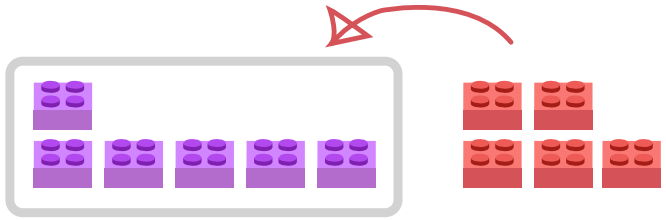

10 の はこ　わける ブロック　こたえ

9 + 4 =

10 の はこ　わける ブロック　こたえ

6 + 5 =