円と球

1 コンパスを使って次の大きさの円を書きましょう。

半径 30 mmの円

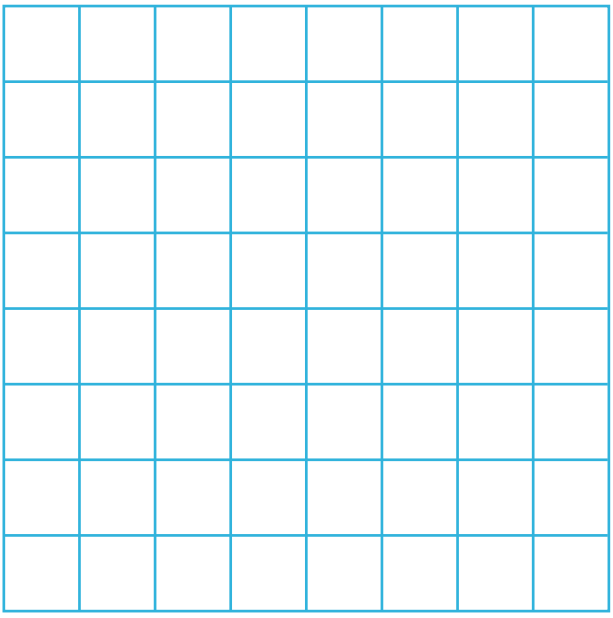

直径 60 mmの円

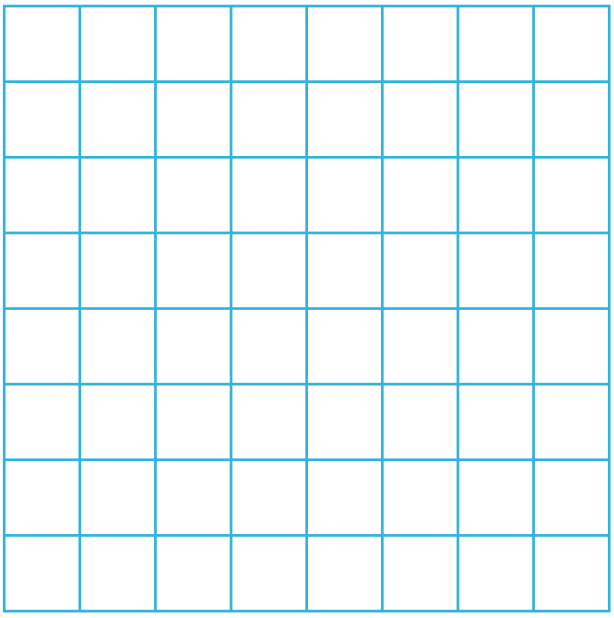

2

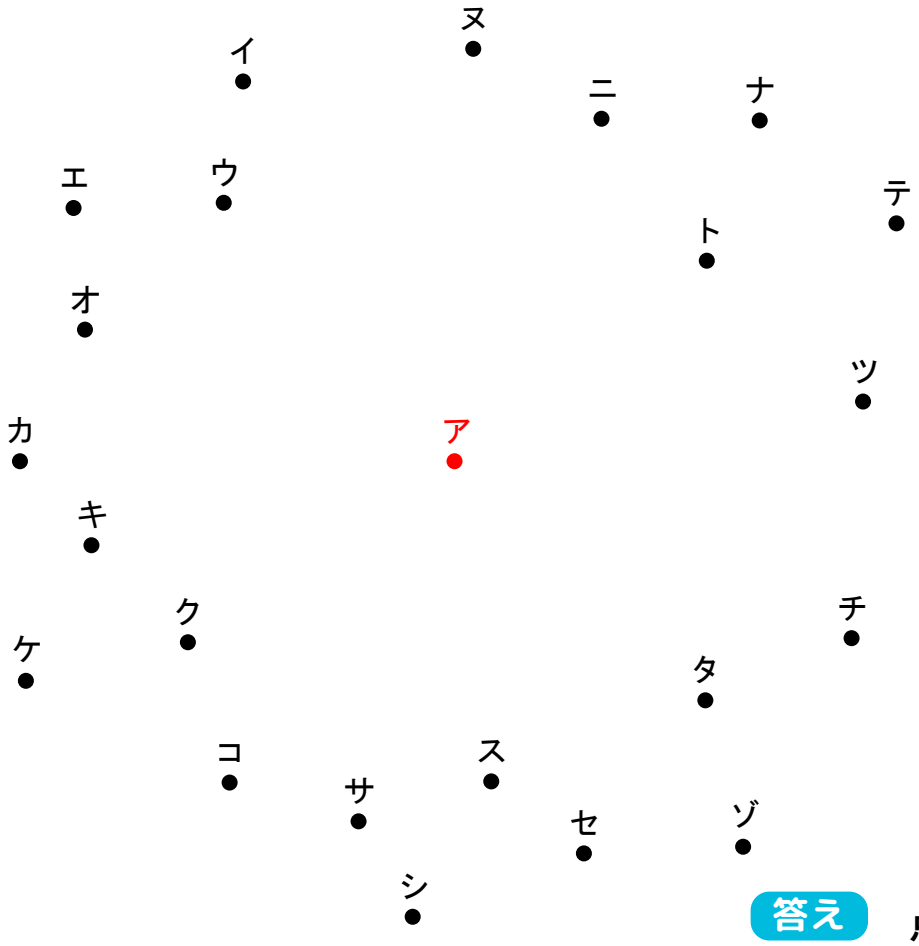

「点ア」から一番遠くにある点はどれか、コンパスを使って求めましょう。

答え　点（　　）